Електрични мерења - повторување

1)

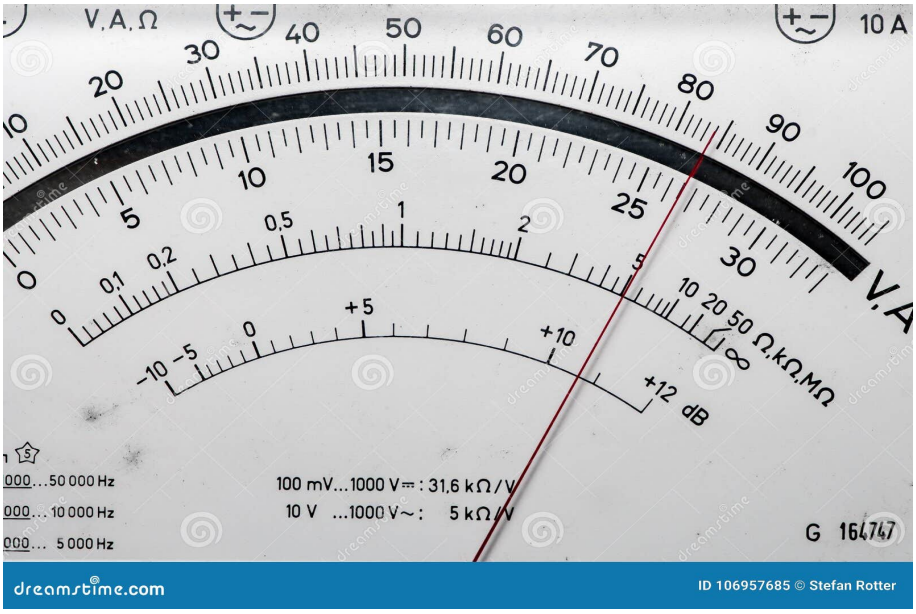

Колку изнесува наизменичен напон што го покажува инструментот на сликата?

м.п=300V

2)

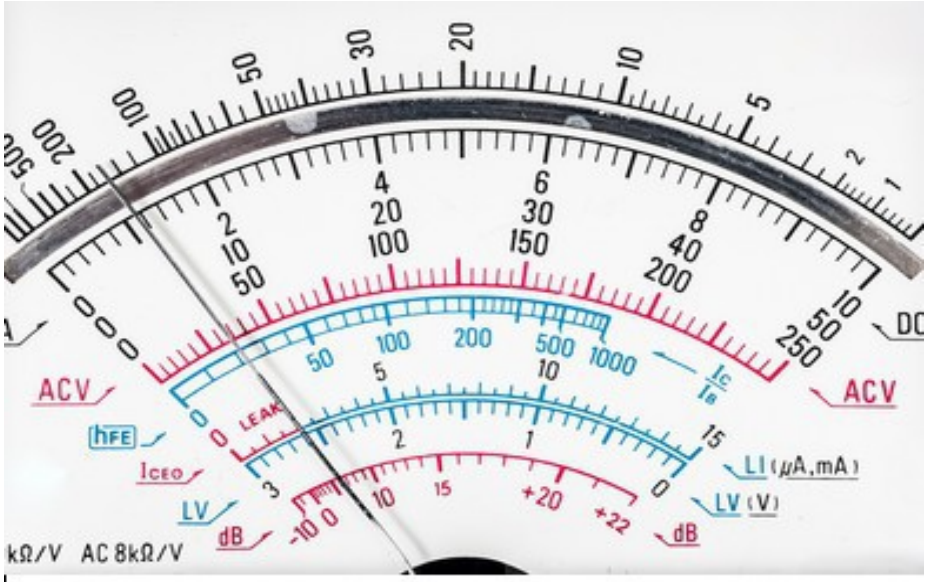

Колку изнесува еднонасочниот напон што го покажува инструментот на сликата?

м.п=500V

3)

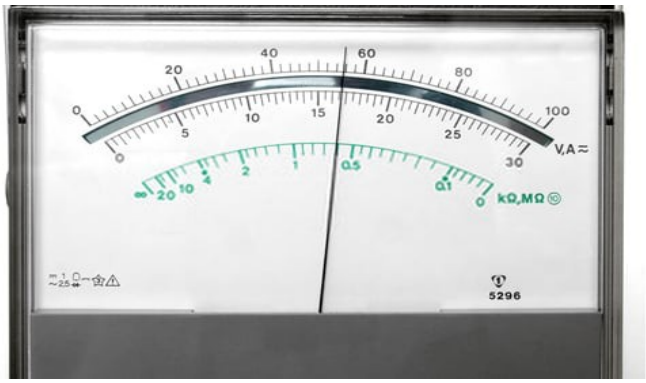

Колку изнесува отпорот измерен со инструментот прикажан на сликата ако мерното подрачје е x1000?

4)

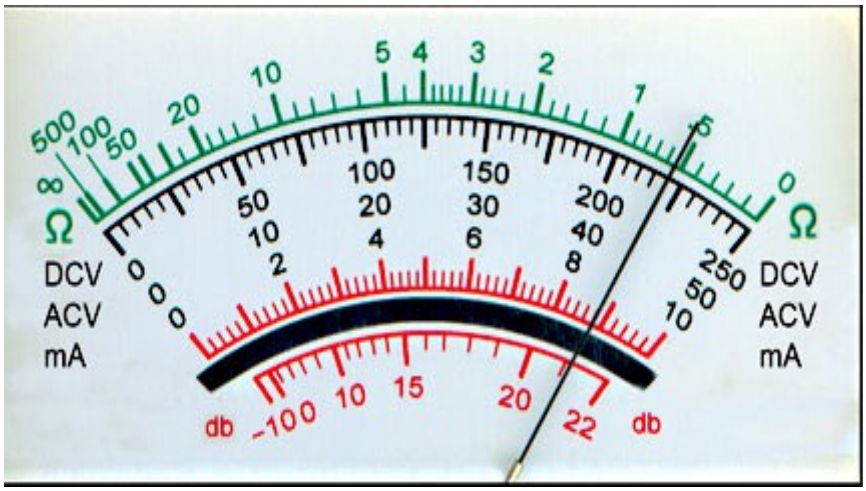

Колку изнесува еднонасочниот напон измерен со инструментот прикажан на сликата ако мерното подрачје е 100V?

5)

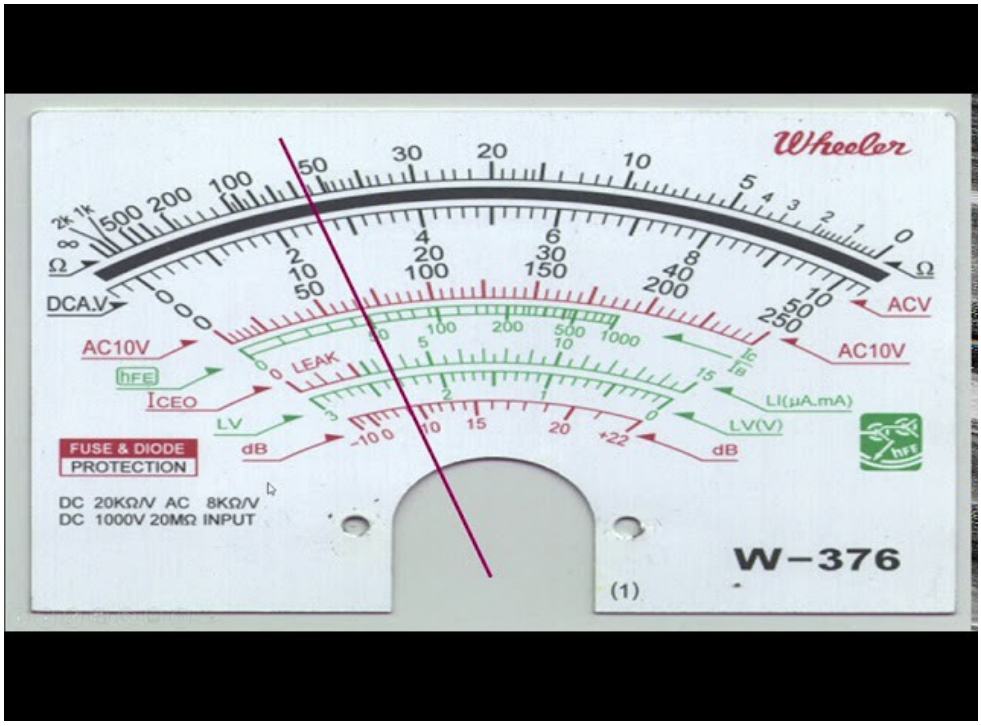

Колку изнесува отпорот измерен со инструментот прикажан на сликата ако мерното подрачје е x10?

Проф. Ставревски Ненад